GAUTENG DEPARTMENT OF EDUCATION
GAUTENG DEPARTEMENT VAN ONDERWYS

SENIOR CERTIFICATE EXAMINATION
SENIORSERTIFIKAAT-EKSAMEN

TECHNICAL DRAWING SG
TEGNIESE TEKENE SG

SECOND PAPER / TWEEDE VRAESTEL

DRAWING BOOK / TEKENEBOEK

TIME: 3 Hours / TYD: 3 Ure

MARKS: 150 / PUNTE: 150

711-2/2 U

6 PAGES / 6 BLADSYE

COPYRIGHT RESERVED / KOPIEREG VOORBEHOU

EXAMINATION NUMBER / EKSAMENNOMMER

REQUIREMENTS:

- Drawing equipment

INSTRUCTIONS:

- Answer ALL questions on the answer sheets provided.
- Write your examination number on EACH answer sheet.
- Approximate any dimensions not given.
- At the end of the session, all answer sheets must be stapled together at the TOP LEFT-HAND corner in the correct sequence.
- All unused answer sheets must be handed in.

BENODIGHEDE:

- Tekeninstrumente

INSTRUKSIES:

- Beantwoord ALLE vrae op die gegewe antwoordvelle.
- Skryf jou eksamennommer op ELKE antwoordvel.
- Benader enige afmetings wat nie gegee is nie.
- Aan die einde van die sessie moet AL die antwoordvelle in die korrekte numeriese volgorde in die BOONSTE LINKERKANTSTE hoek vasgekram word.
- Alle ongebruikte antwoordvelle moet ingehandig word.

QUESTION VRAAG	*MARKS PUNTE*	*INITIAL PARAFEER*
1.		
2.		
3.		
4.		
TOTAL TOTAAL		
CONTROLLER KONTROLEERDER		

QUESTION 1

The given figure shows an isometric view of a casting. Draw to a scale of 1:1 and in third-angle orthographic projection the following views of the casting:

1.1 A front view as seen in the direction of the arrow
1.2 A left view
1.3 A top view
1.4 Indicate the projection symbol representing third-angle orthographic projection in the space provided.

ALL hidden detail must be shown.
No dimensions are required.

VRAAG 1

Die gegewe figuur toon 'n isometriese aansig van 'n gietstuk. Teken volgens 'n skaal van 1:1 en in derdehoekse ortografiese projeksie die volgende aansigte van die gietstuk:

1.1 'n Vooraansig vanuit die rigting wat deur die pyl aangedui word
1.2 'n Linkeraansig
1.3 'n Boaansig
1.4 Toon die projeksiesimbool vir derdehoekse ortografiese projeksie in die ruimte wat daarvoor voorsien word.

ALLE verborge detail moet getoon word.
Geen afmetings word vereis nie.

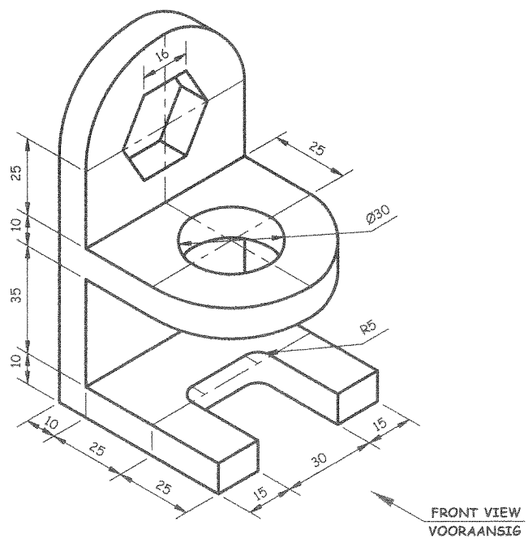

SYMBOL / SIMBOOL

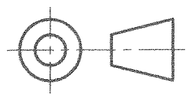

2

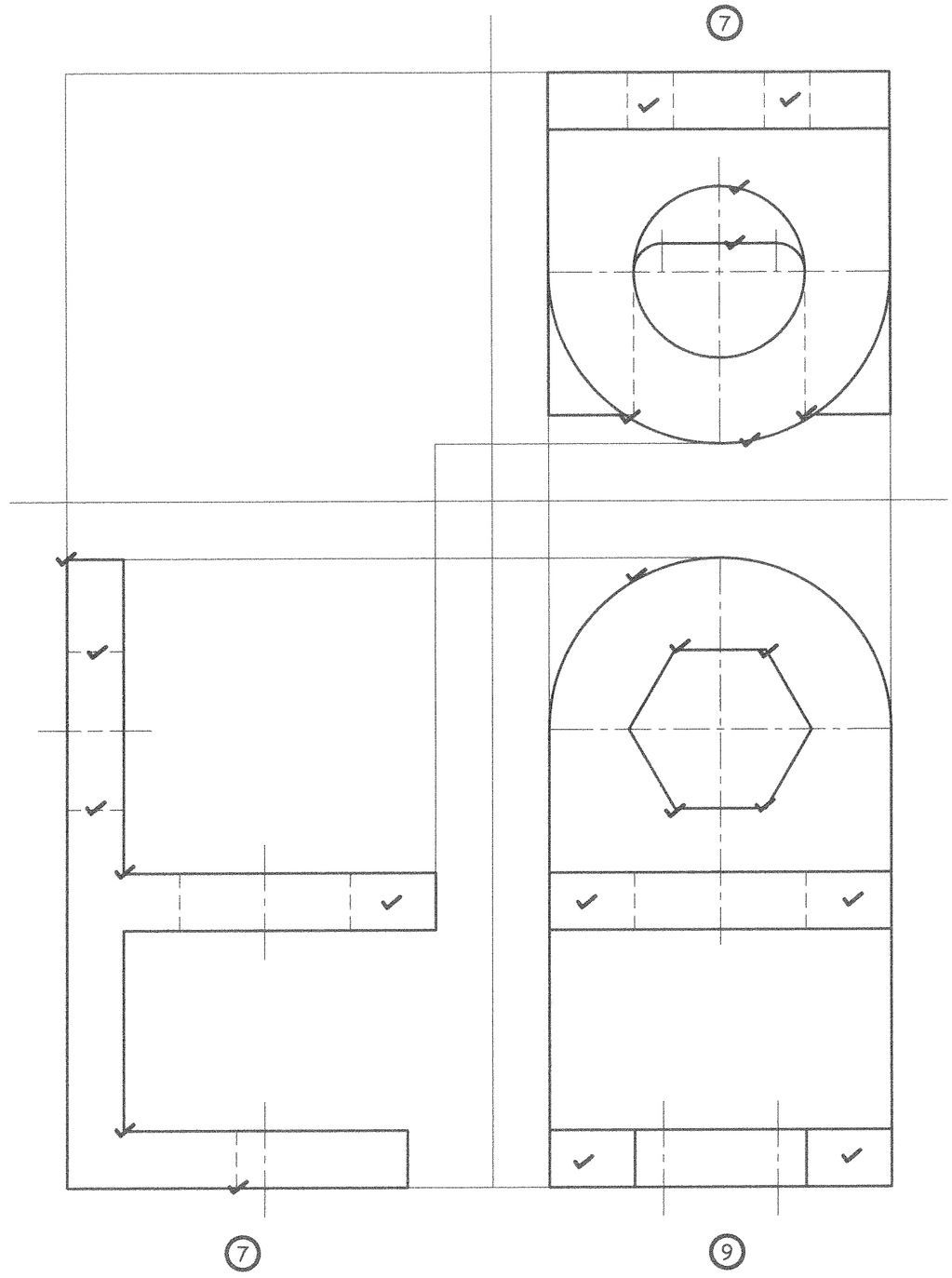

7

7 9

Placing Plasing	-3		
Presentation Aanbieding	-2		
Front view Vooraansig	9		
Top view Bo-aansig	7		
Left view Linkeraansig	7		
Symbol Simbool	2		
TOTAL TOTAAL	25		

EXAMINATION NUMBER:
EKSAMENNOMMER:

TECHNICAL DRAWING STANDARD GRADE
TEGNIESE TEKENE STANDAARDGRAAD

SG 711 - 2/2 U
SG 711 - 2/2 U

ANSWER SHEET 1
ANTWOORDVEL 1

QUESTION 2

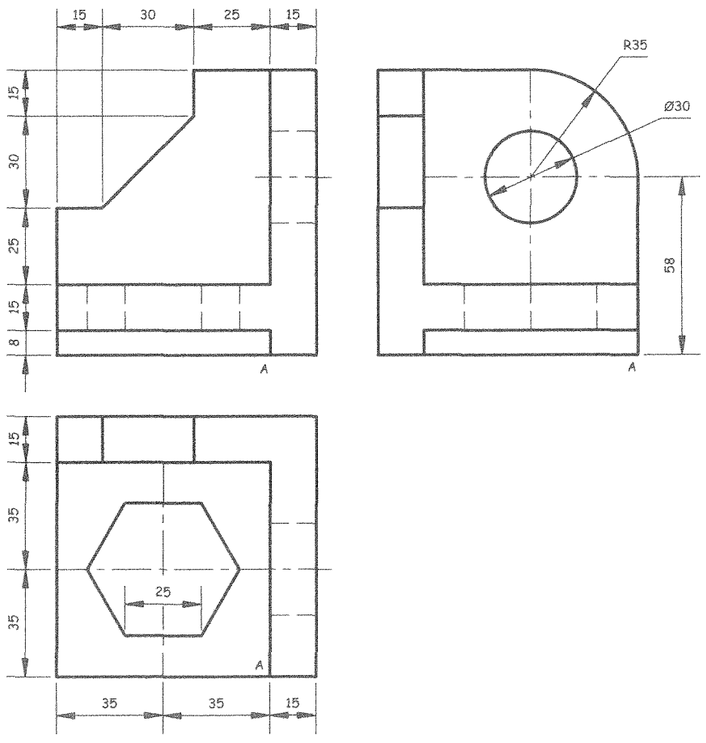

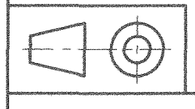

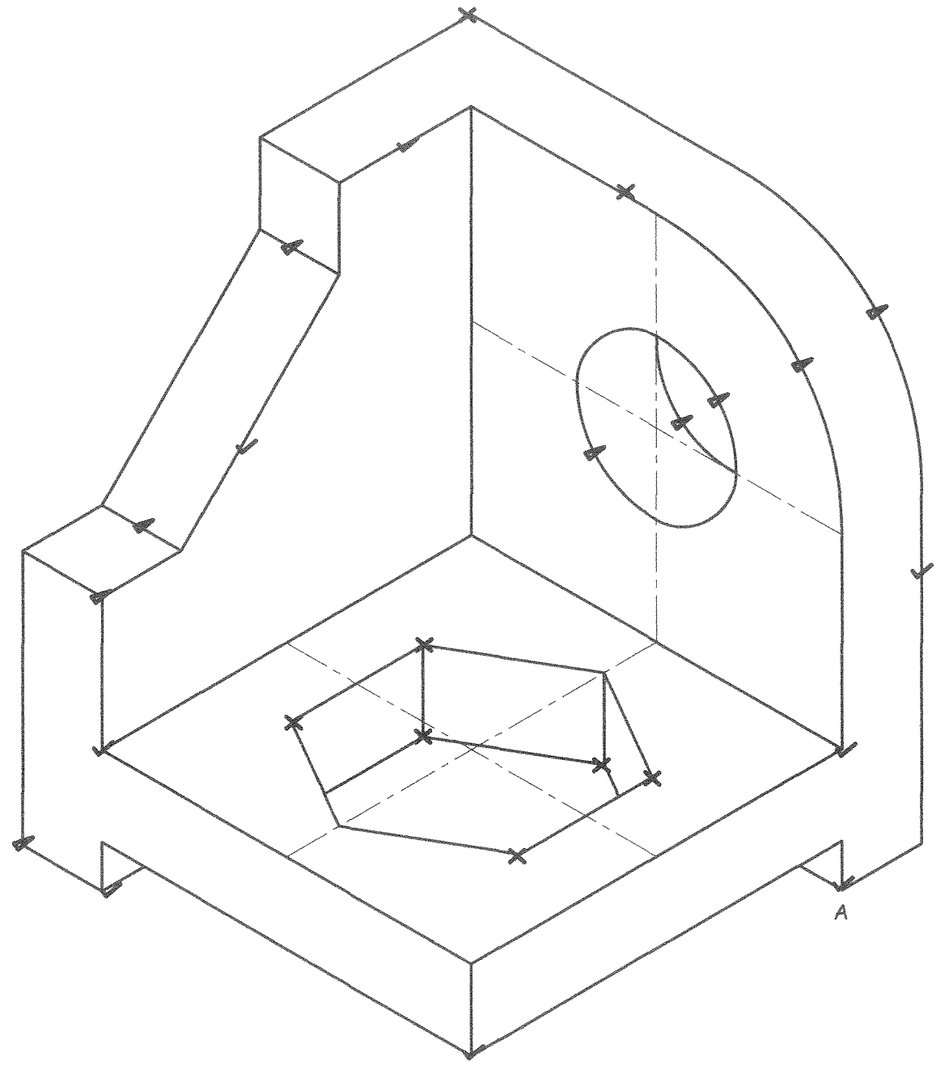

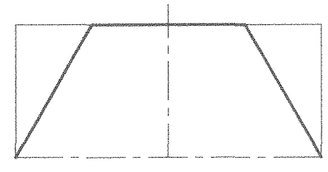

The given figure shows three views of a casting in first-angle orthographic projection. Draw to a scale of 1:1 a neat isometric view of the casting.

Use point **A** to start the drawing.

VRAAG 2

Die gegewe figuur toon drie aansigte van 'n gietstuk in eerstehoekse ortografiese projeksie. Teken volgens 'n skaal van 1:1 'n netjiese isometriese aansig van die gietstuk.

Gebruik punt **A** as beginpunt.

Frontal plane Voorste vlak	8		
Top plane Boonste vlak	8		
Left plane Linkervlak	9		
Linework Lynwerk	-3		
TOTAL TOTAAL	25		

EXAMINATION NUMBER: EKSAMENNOMMER:	TECHNICAL DRAWING STANDARD GRADE TEGNIESE TEKENE STANDAARDGRAAD	SG 711 - 2/2 U SG 711 - 2/2 U	ANSWER SHEET 2 ANTWOORDVEL 2

QUESTION 3

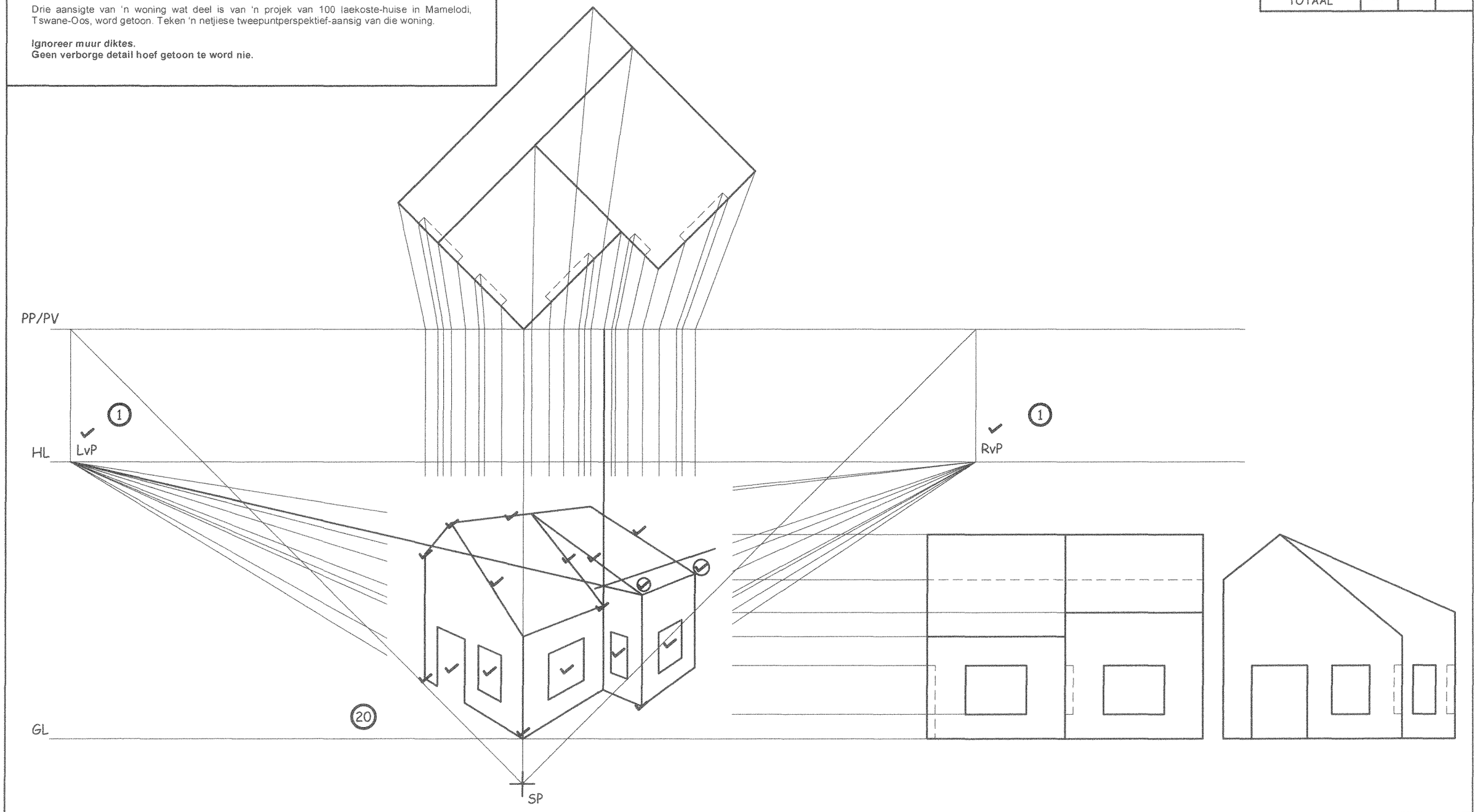

Three views of a dwelling that has been developed as part of a project of 100 low-cost houses in Mamelodi, Tswane-East, are shown. Draw a neat, two-point perspective view of the dwelling.

Ignore wall thickness.
No hidden detail is required.

VRAAG 3

Drie aansigte van 'n woning wat deel is van 'n projek van 100 laekoste-huise in Mamelodi, Tswane-Oos, word getoon. Teken 'n netjiese tweepuntperspektief-aansig van die woning.

Ignoreer muur diktes.
Geen verborge detail hoef getoon te word nie.

Perspective view Perspektief-aansig	20		
Vanishing points Verdwynpunte	2		
Presentation Aanbieding	3		
TOTAL TOTAAL	25		

EXAMINATION NUMBER: EKSAMENNOMMER:	TECHNICAL DRAWING STANDARD GRADE TEGNIESE TEKENE STANDAARDGRAAD	SG 711 - 2/2 U SG 711 - 2/2 U	ANSWER SHEET 3 ANTWOORDVEL 3

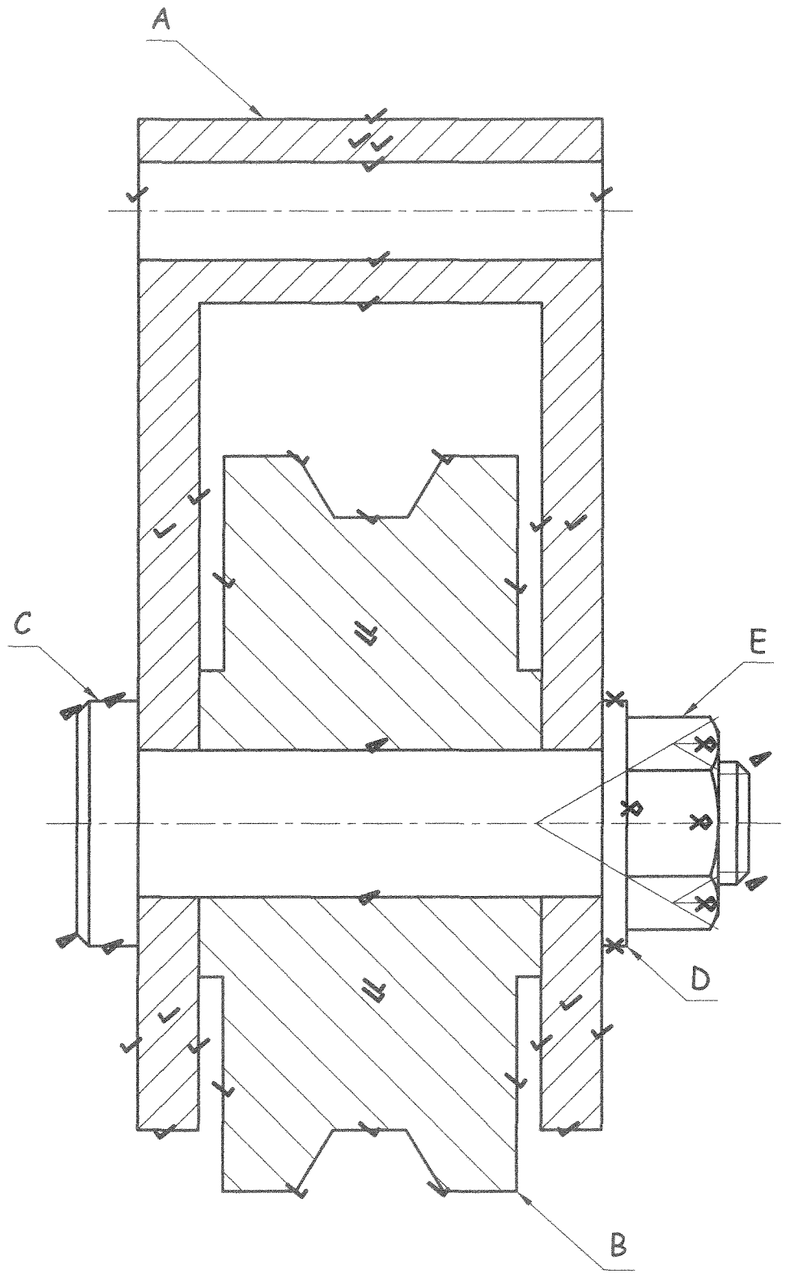

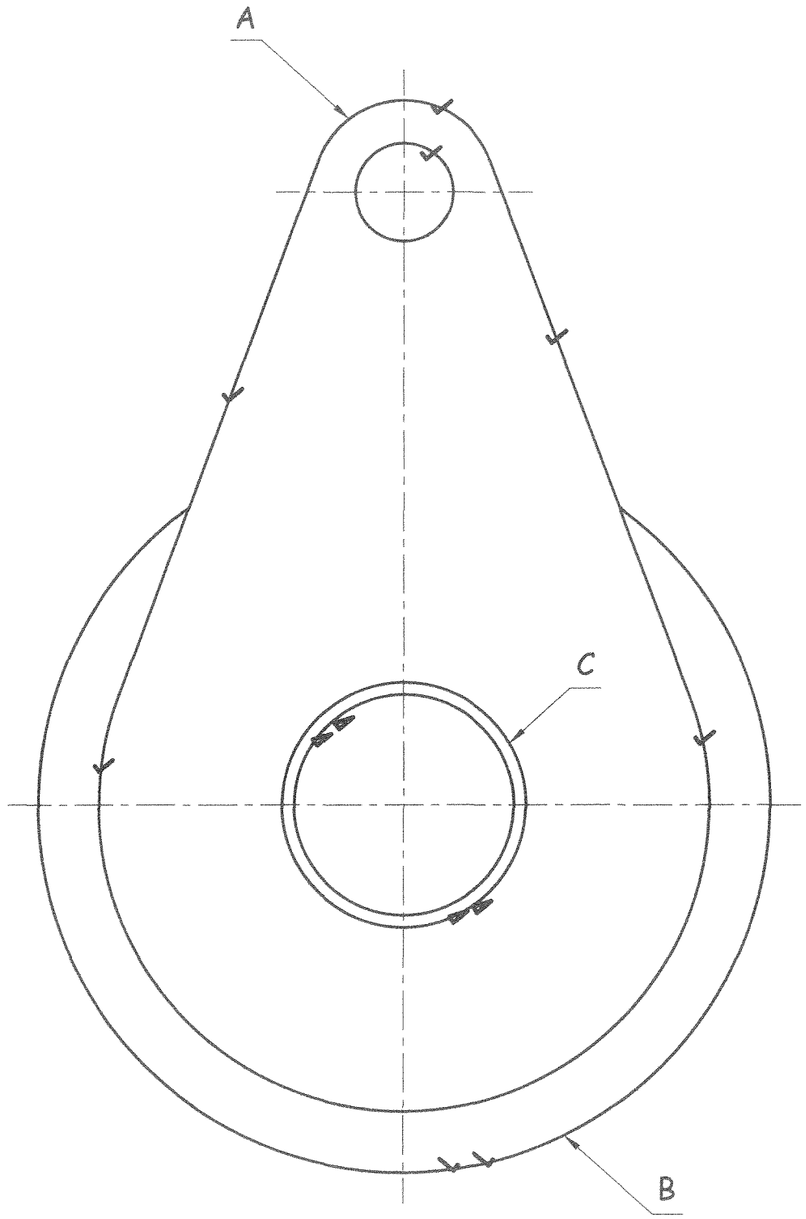

FRONT VIEW VOORAANSIG			
✓ PART A	20		
✓ PART B	14		
✓ PART C	8		
✓ PART D	2		
✓ PART E	4		
TOTAL / TOTAAL	48		
LEFT VIEW LINKER-AANSIG			
✓ PART A	6		
✓ PART B	2		
✓ PART C	4		
TOTAL / TOTAAL	12		
48 + 12 = 60	60		
ASSEMBLY SAMESTELLING	4		
DIMENSIONS AFMETINGS	3		
LINEWORK LYNWERK	4		
TITLE TITEL	2		
SYMBOL SIMBOOL	2		
TOTAL TOTAAL	75		

②	②	
SYMBOL / SIMBOOL	TITLE BLOCK / TITELBLOK	
✓	PULLEY ASSEMBLY SCALE 1:1 ✓	KATROL SAMESTELLING SKAAL 1:1

EXAMINATION NUMBER: EKSAMENNOMMER:	TECHNICAL DRAWING STANDARD GRADE TEGNIESE TEKENE STANDAARDGRAAD	SG 711 - 2/2 U SG 711 - 2/2 U	ANSWER SHEET 4 ANTWOORDVEL 4